Document téléchargeable sur le site « Eure en Maths »
http://eure-en-maths.spip.ac-rouen.fr/

Problème n°1

Les maisons

http://culture-scientifique.ia80.ac-amiens.fr/maths80/1epj2014/index.html

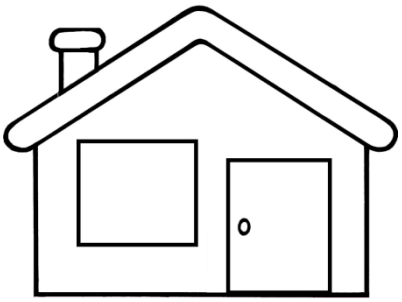

Voici une maison constituée :

- d'une porte
- d'une fenêtre
- d'une cheminée

Trouve toutes les maisons que l'on peut construire en utilisant les éléments ci-dessous.
Pour chaque maison, il faut choisir :

-une des 2 cheminées

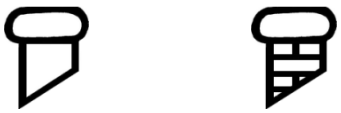

- une des 3 fenêtres

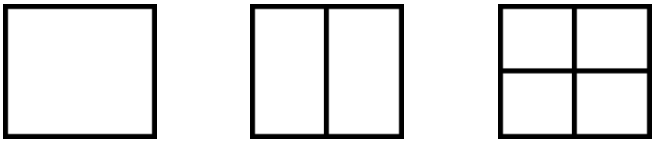

- une des 3 portes.

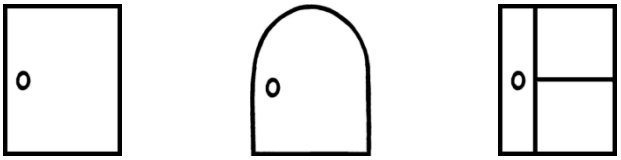

Toutes les maisons doivent être différentes.

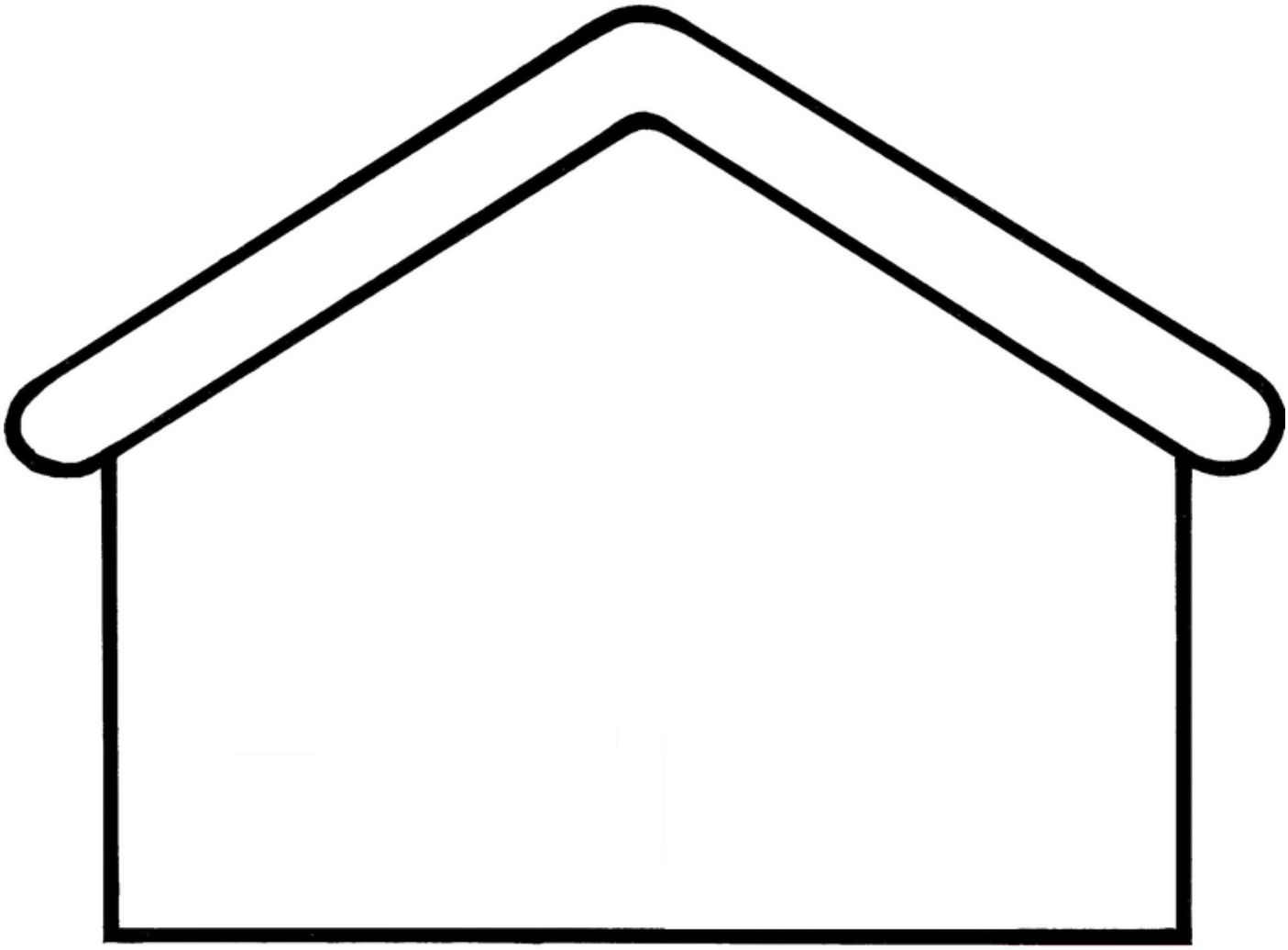

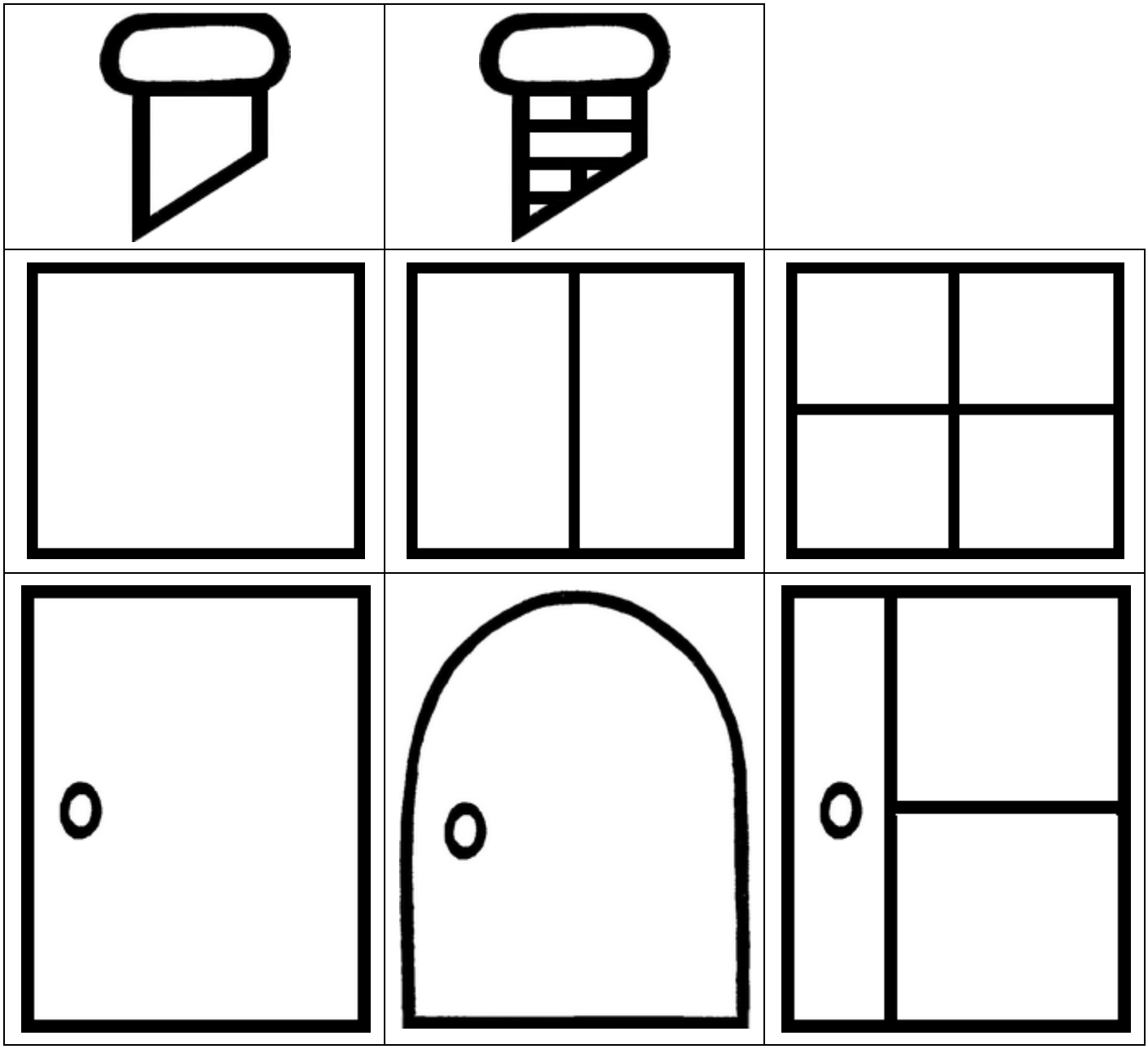

Document téléchargeable sur le site « Eure en Maths »
http://eure-en-maths.spip.ac-rouen.fr/

Problème n°2

Les cartes à fleurs

Place les 12 fleurs pour que les 3 cartes aient le même nombre de fleurs.

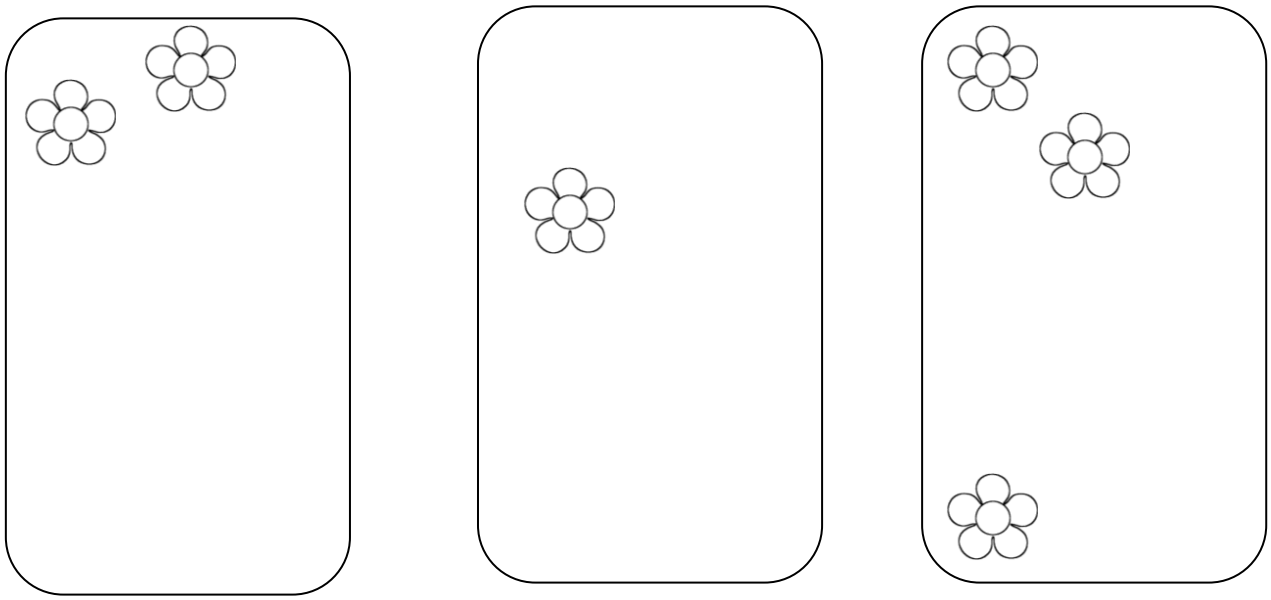

Rallye Mathématiques Départemental Niveau de classe.GS Phase n°1

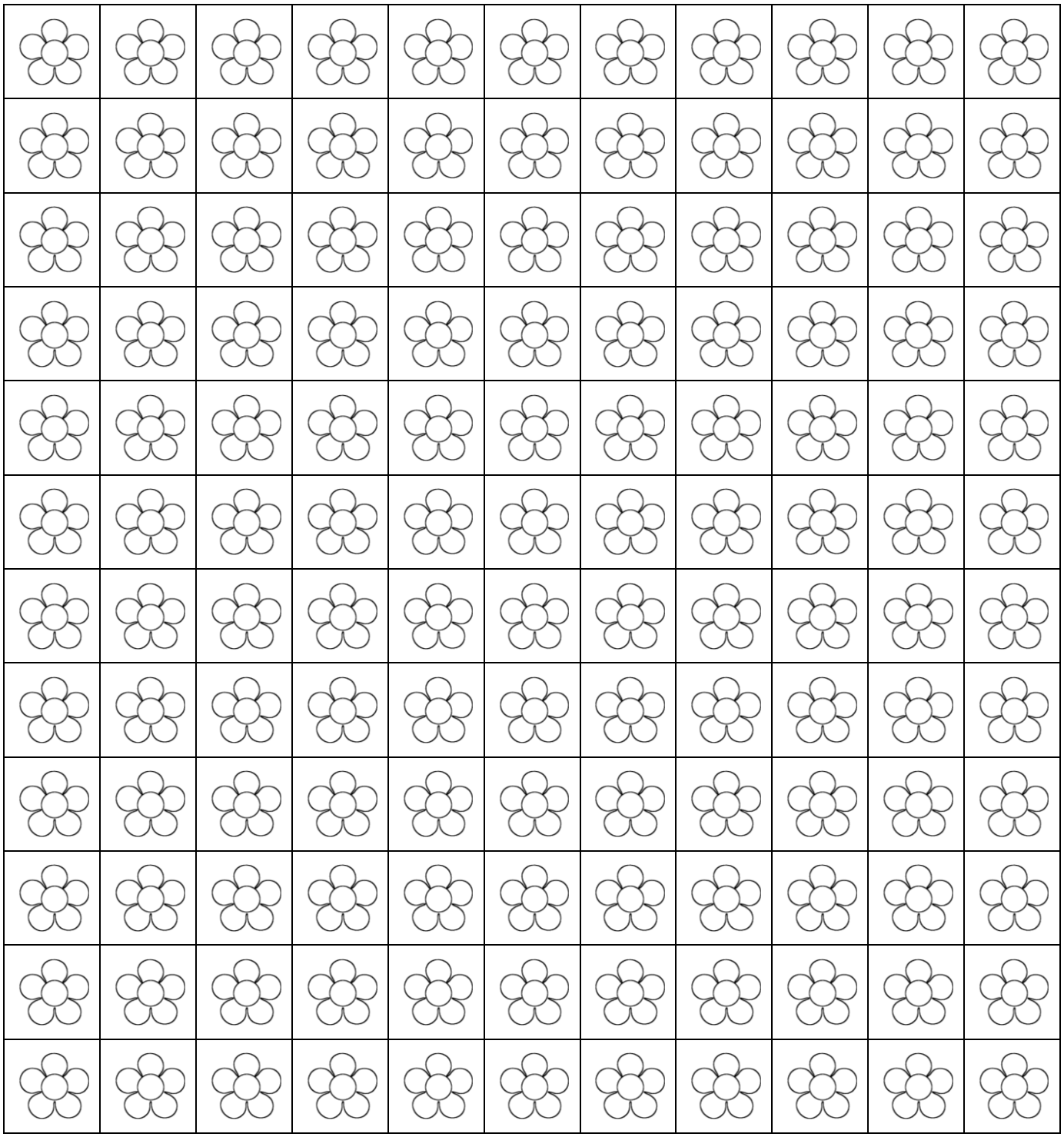

Donner 12 fleurs à chaque groupe de recherche.

Document téléchargeable sur le site « Eure en Maths »
http://eure-en-maths.spip.ac-rouen.fr/

Problème n°3

Le labyrinthe

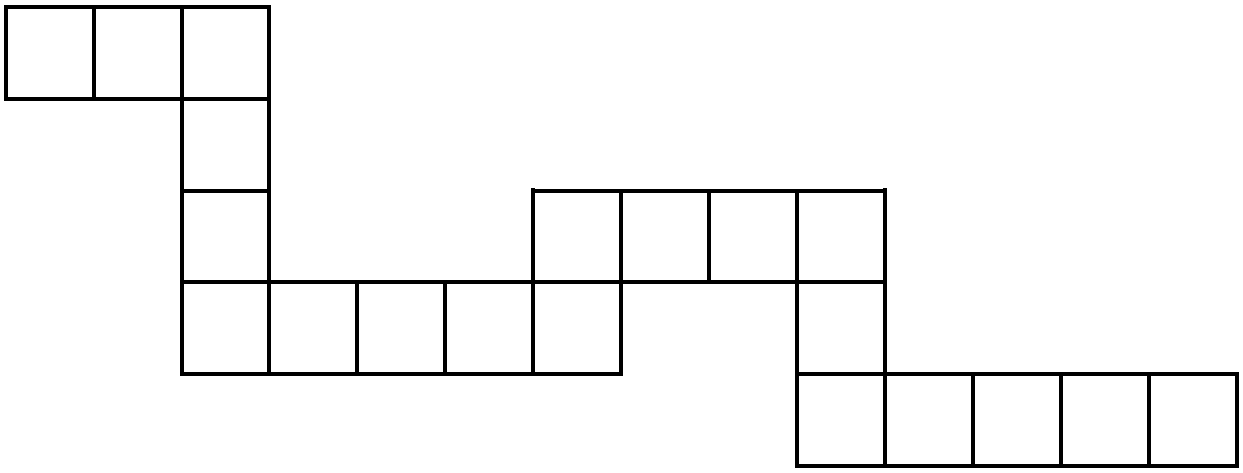

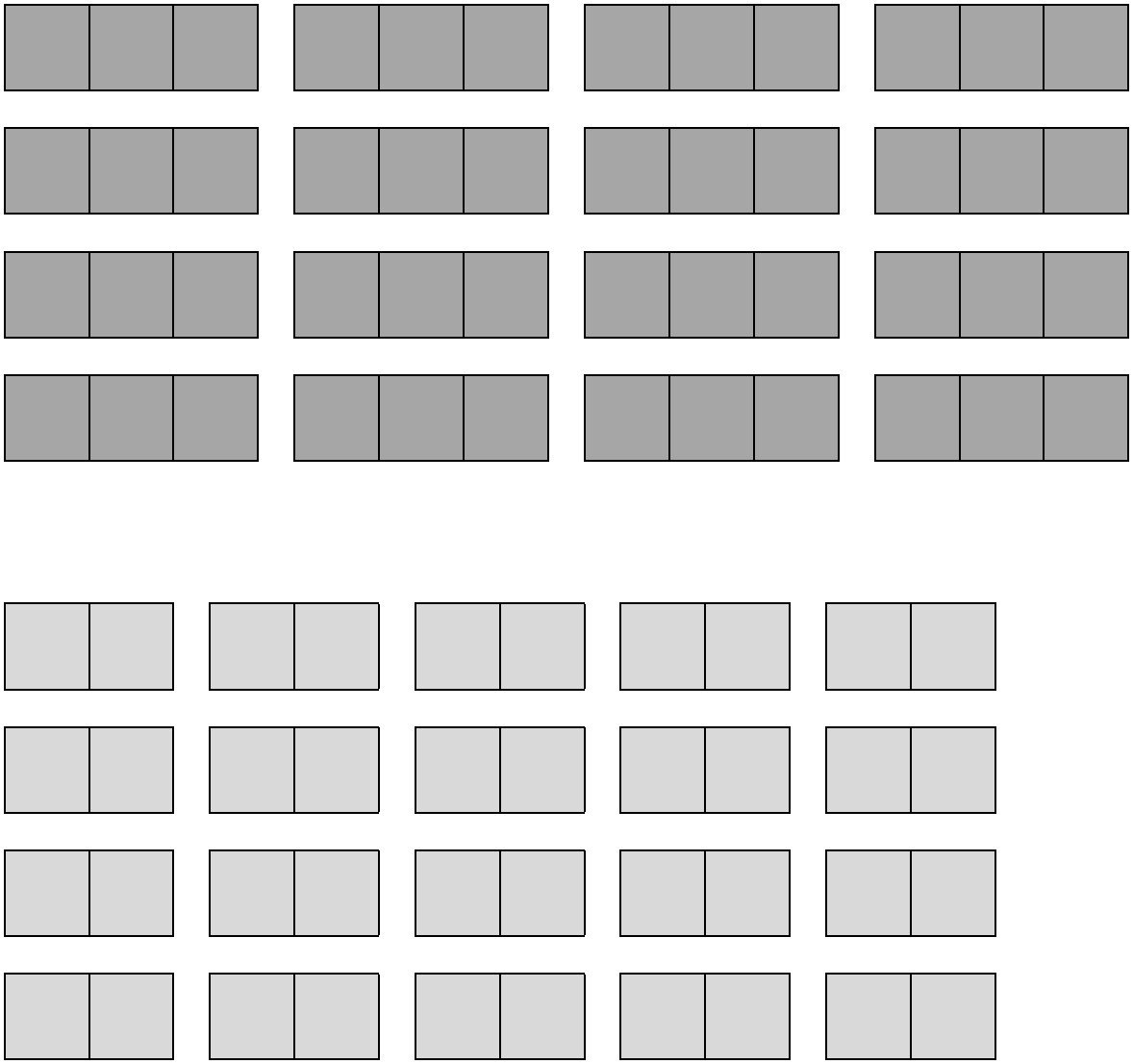

Recouvre le chemin avec 4 réglettes de 2 cases et 4 réglettes de 3 cases.

Donner à chaque groupe de recherche 4 réglettes de 2 cases et 4 réglettes de 3 cases.

Document téléchargeable sur le site « Eure en Maths »
http://eure-en-maths.spip.ac-rouen.fr/

Problème n°4

Le Nombre Mystère

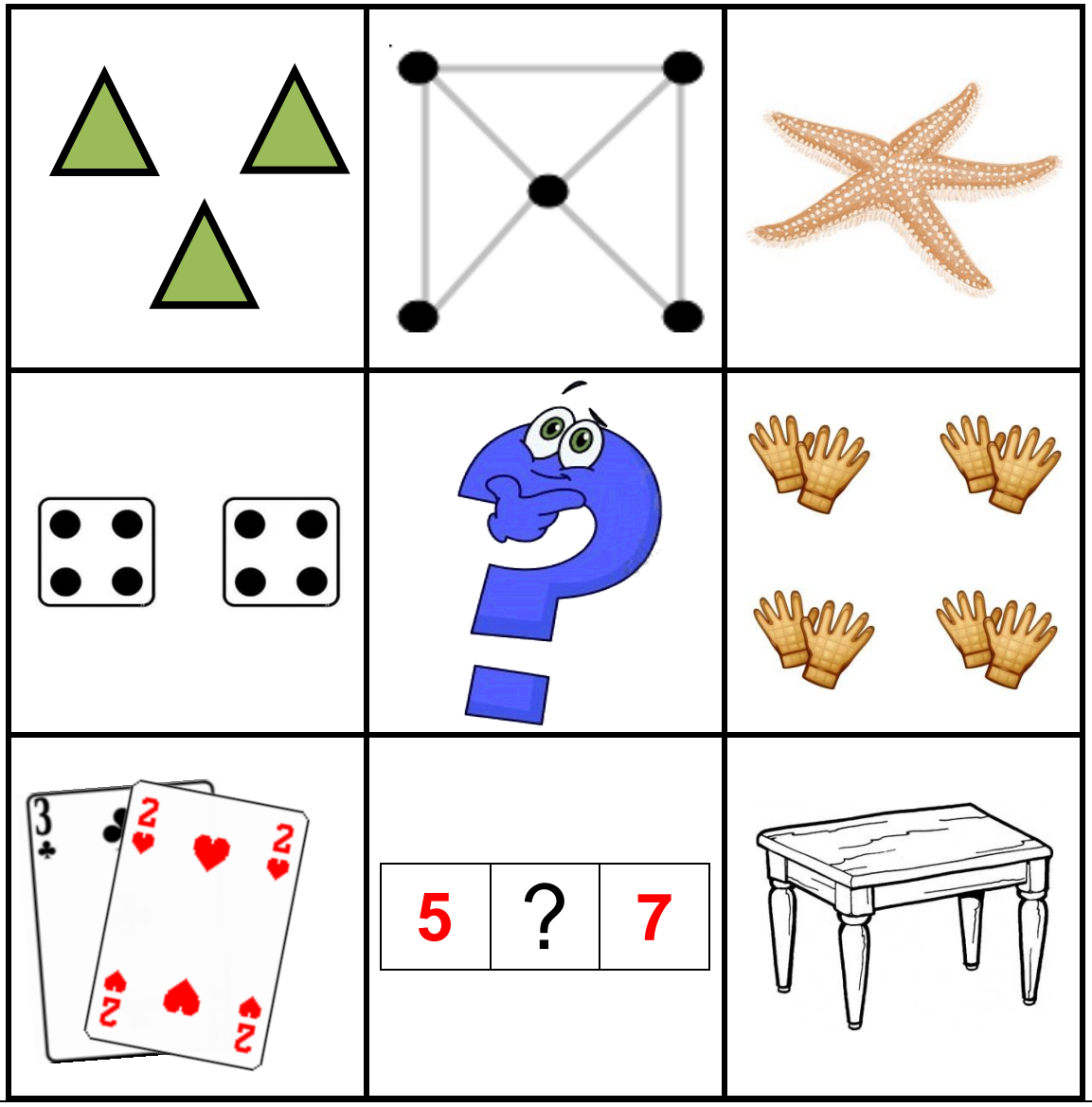

Document téléchargeable sur le site « Eure en Maths »

Chaque case correspond à un nombre.
Trouve le **Nombre Mystère** de la case centrale.
Pour t'aider, tu peux utiliser les cartes-nombre.

http://eure-en-maths.spip.ac-rouen.fr/

1	2	3
4	5	6
7	8	9