Problème n°1

Chacune sa place – Pièces perdues

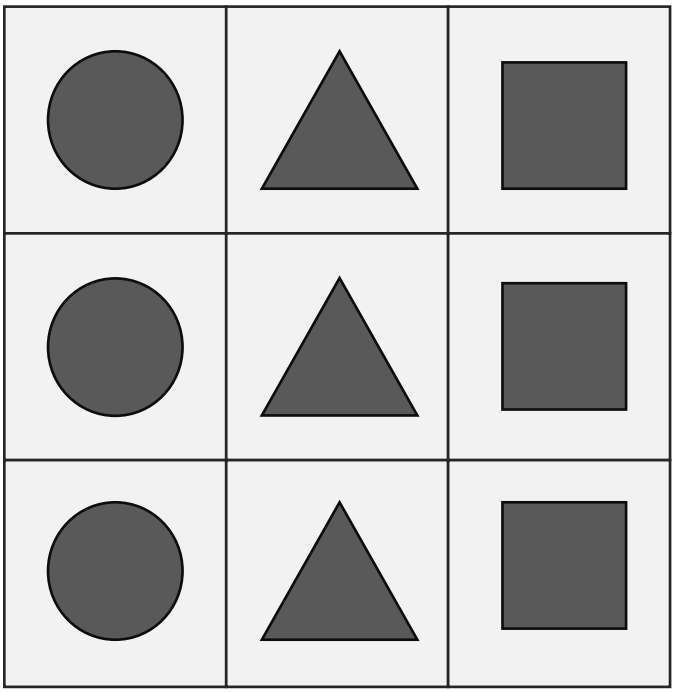

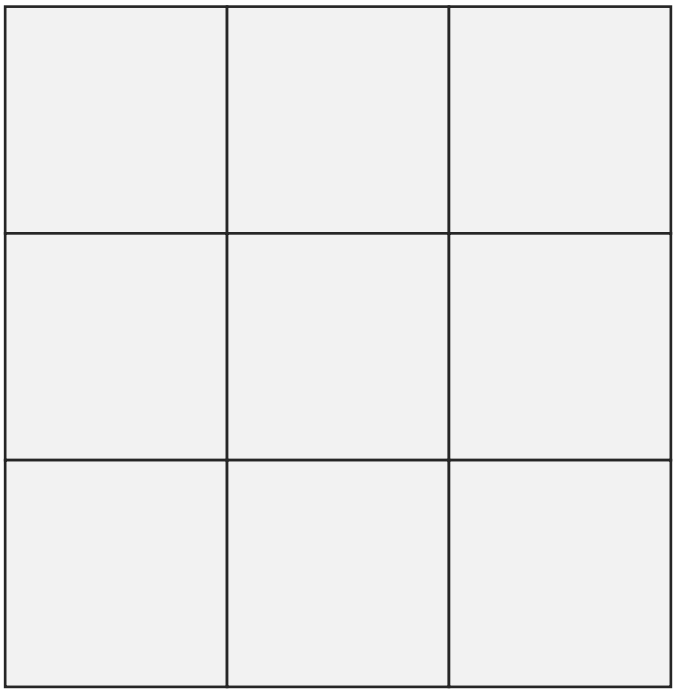

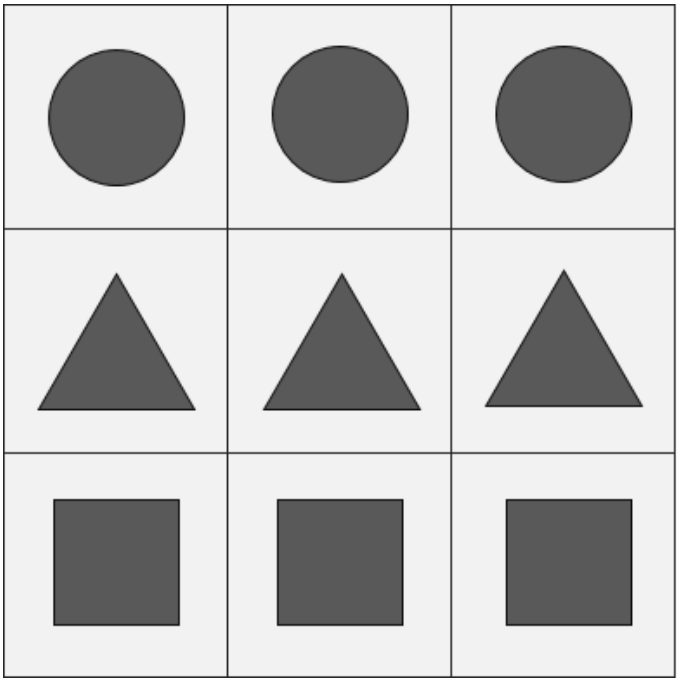

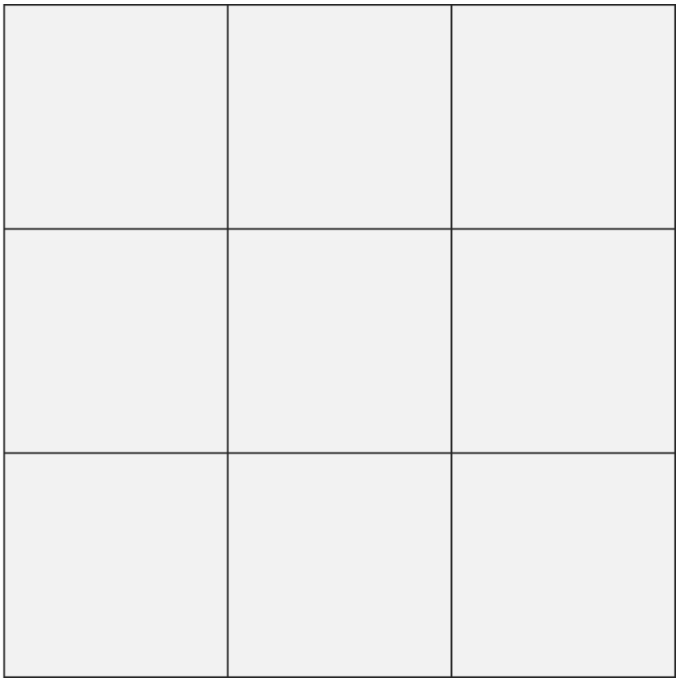

Consigne 1 :

Des formes géométriques ont été rangées sur ces grilles.
Comme sur le modèle (à gauche), replace les formes géométriques sur la grille vide (à droite).

Consigne 2 :

Des formes géométriques ont été perdues dans ces grilles.
Retrouve et replace les pièces perdues pour chaque grille.

Grilles 3&4

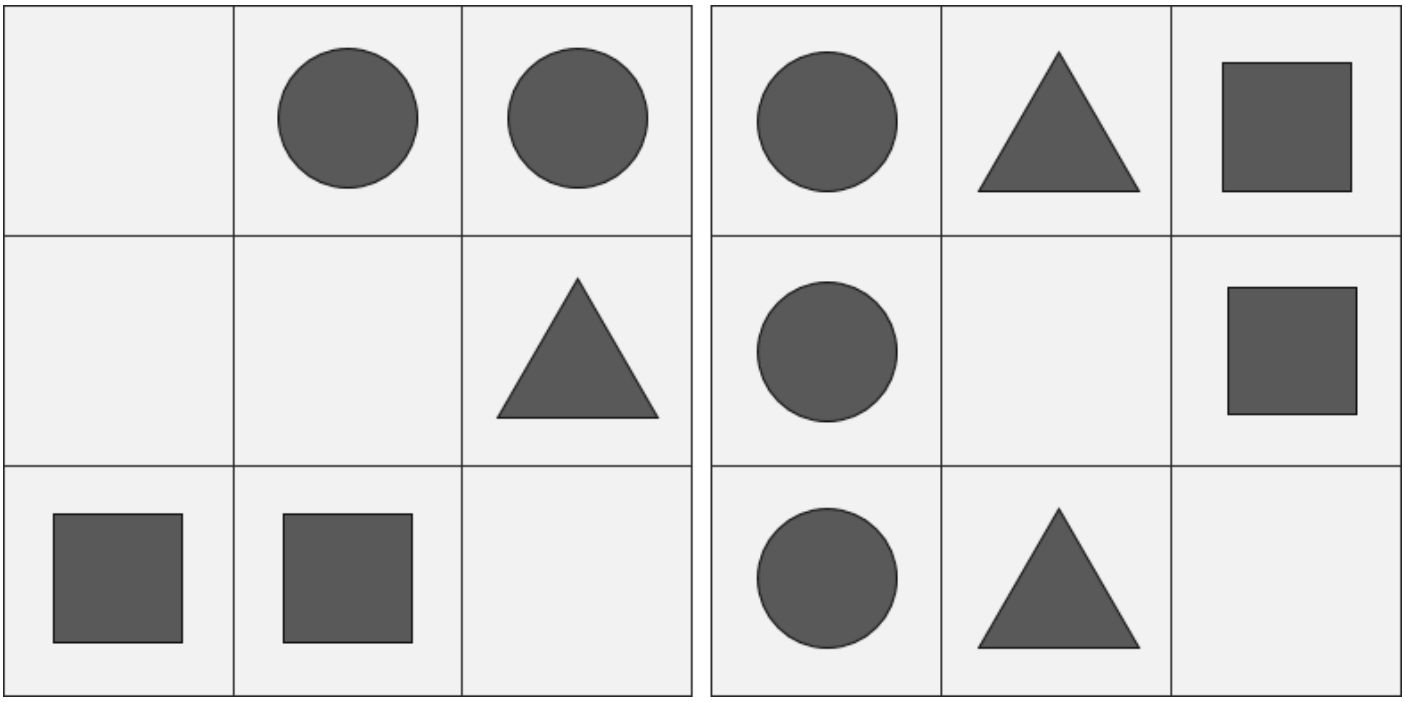

Grilles 5&6

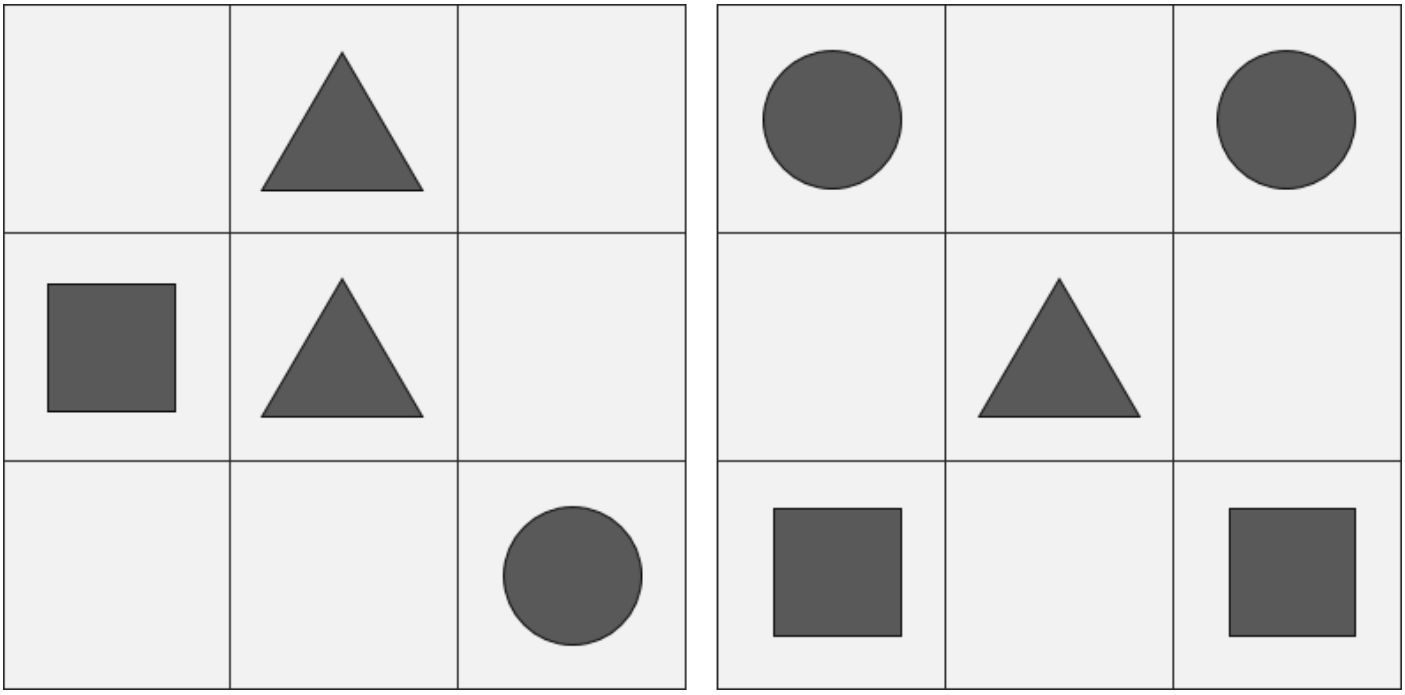

Problème n°2
Les poussins

Consignes :

1 –

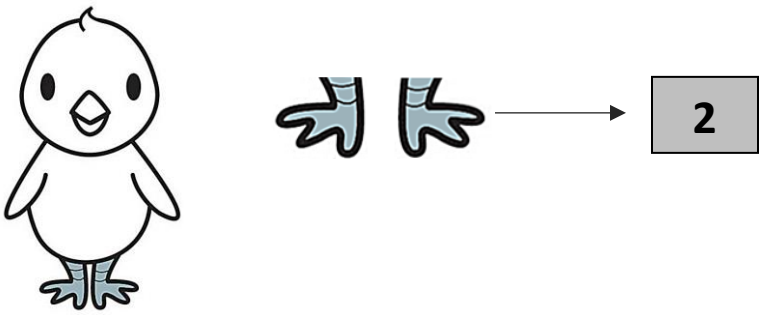

Observe l'image – Qu'observes-tu sur cette image ?
2 - Combien de pattes pour ce poussin ?
3 – Écrire le nombre

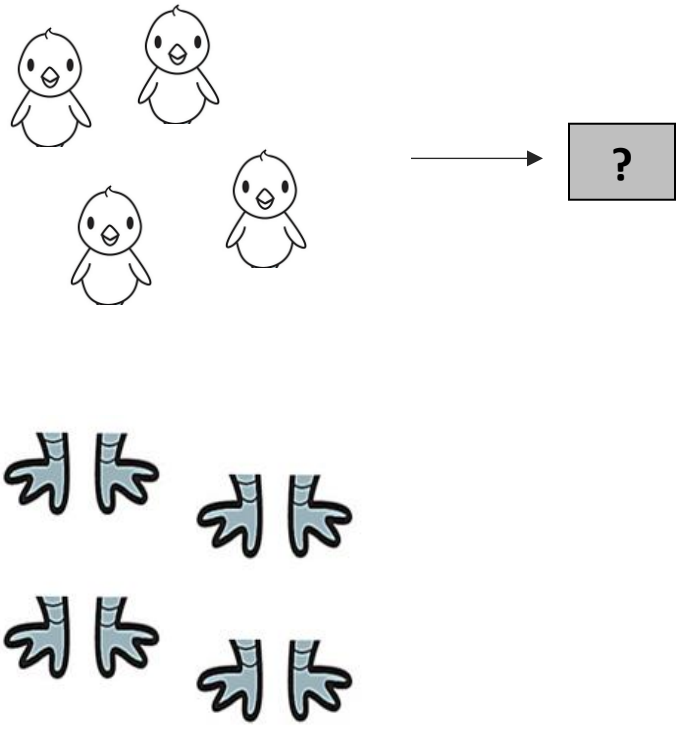

A – Combien comptes-tu de pattes dans ce groupe de poussins ?
Écrire le nombre

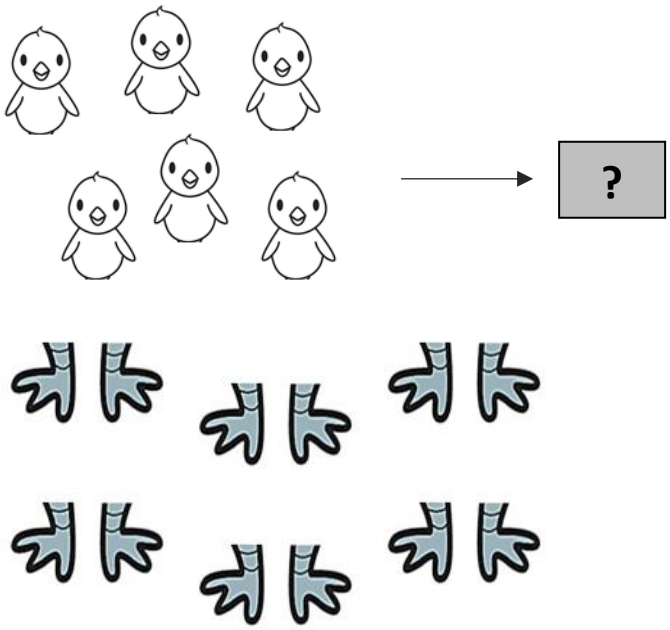

B – Combien comptes-tu de pattes dans ce groupe de poussins ?
Écrire le nombre

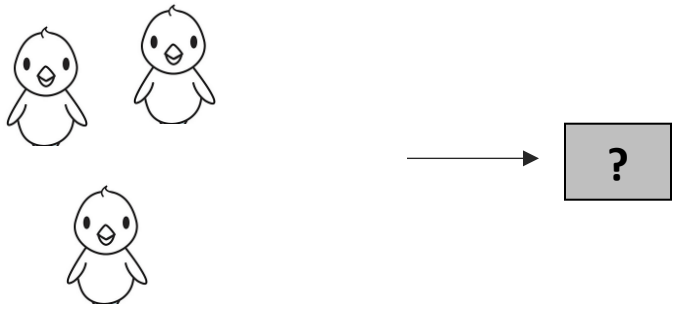

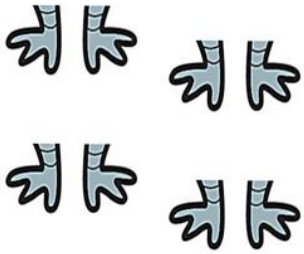

C – Combien comptes-tu de pattes dans ce groupe de poussins ?
Écrire le nombre

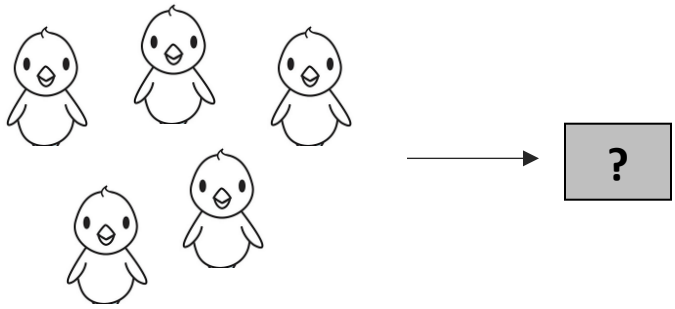

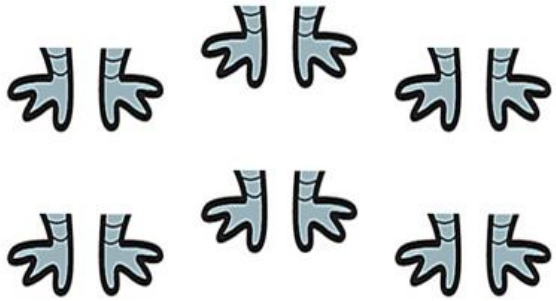

D – Combien comptes-tu de pattes dans ce groupe de poussins ?
Écrire le nombre

Problème n°3

Les empilements

Consigne :

1 –

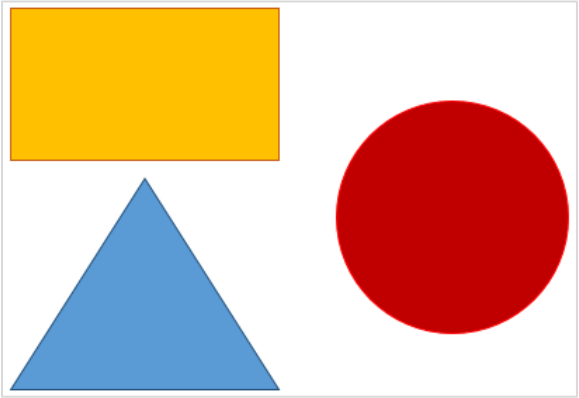

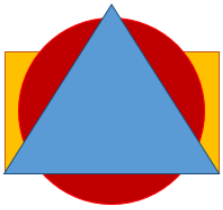

Trouve le plus possible de manières d'empiler les 3 formes géométriques.
Toutes les formes géométriques doivent être utilisées et être visibles.

Voici un exemple, il en existe d'autres…
à toi d'en trouver le plus possible

…..

Consigne :

2 –

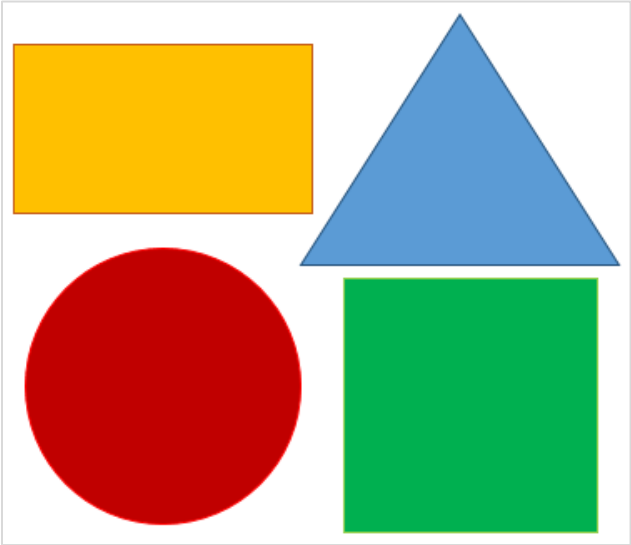

Trouve le plus possible de manières d'empiler ces 4 formes géométriques.
Toutes les formes géométriques doivent être utilisées et être visibles.

Problème n°4

Des figures à gogo

Consignes 1 :

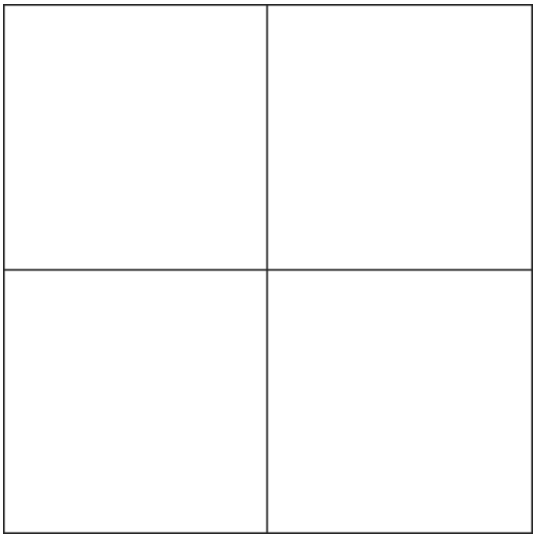

1 - Observe cette image
2 – Nomme les pièces que tu connais
3 – Combien de carrés ?

…..

Consignes 2 :

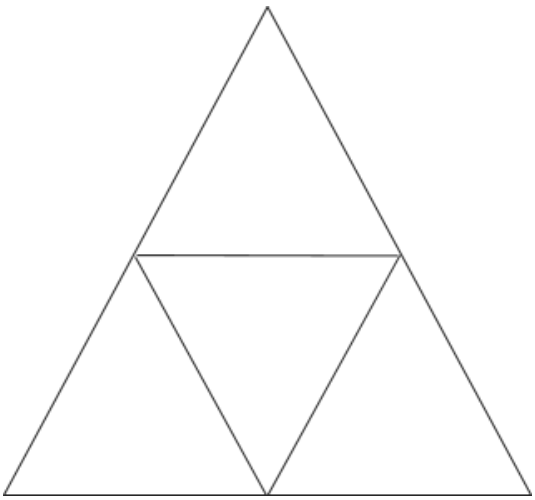

1 - Observe cette image
2 – Nomme les pièces que tu connais
3 – Combien de triangles ?

Consignes 3 :

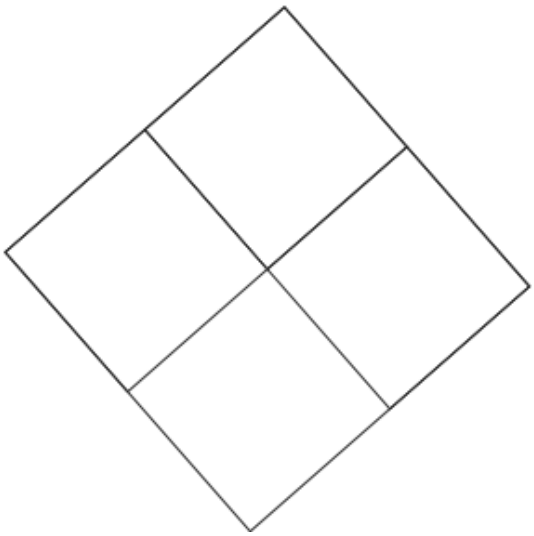

1 - Observe cette image
2 – Nomme les pièces que tu connais
3 – Combien de carrés ?

…..

Consignes 4 :

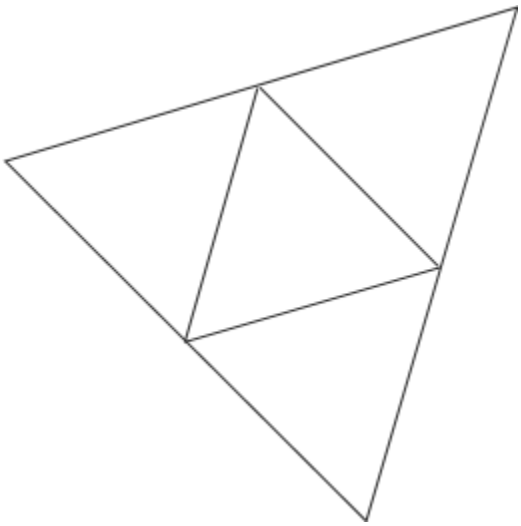

1 - Observe cette image
2 – Nomme les pièces que tu connais
3 – Combien de triangles ?

Consignes 5:

1 - Observe ces images
2 – Nomme les pièces que tu connais
3 – Combien de rectangles ?

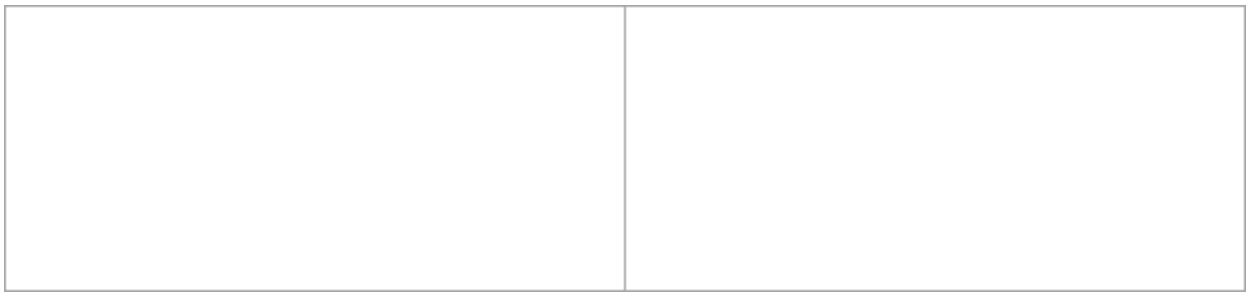

…..

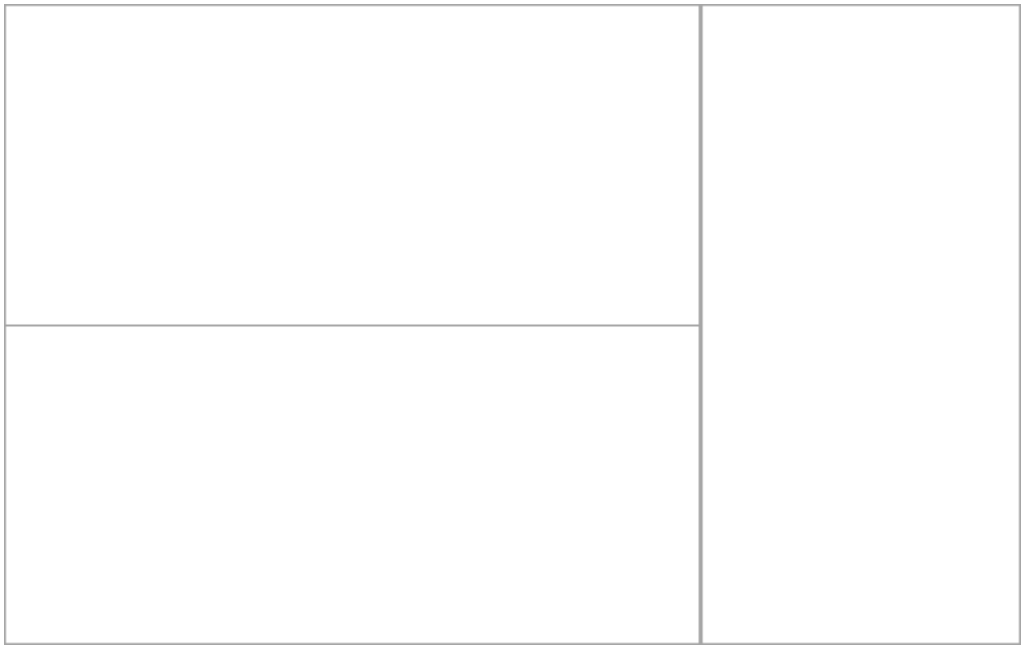

Problème n° 5

Le goûter d'anniversaire

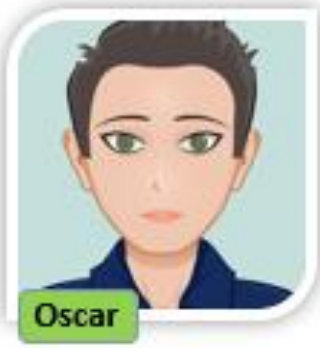

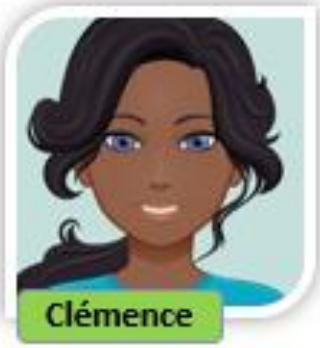

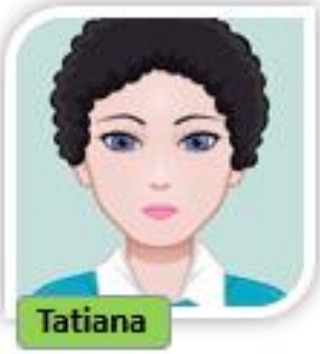

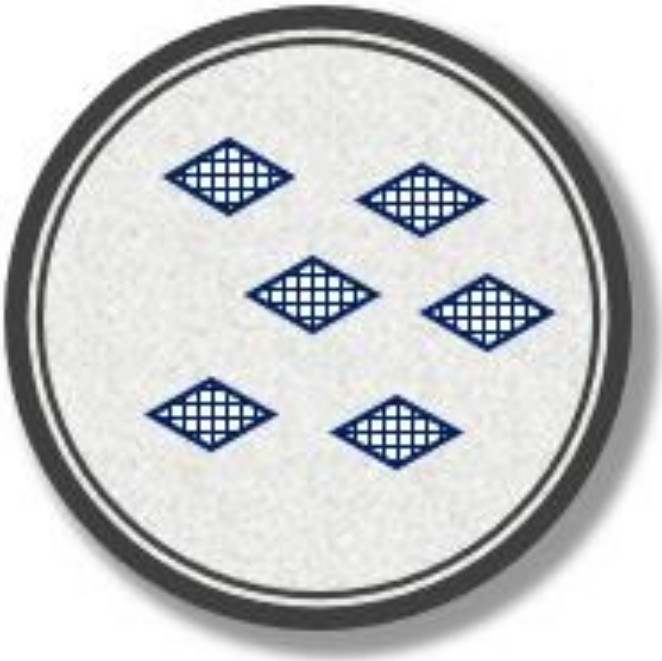

Consigne 1 :

- ***Combien de gâteaux sur le plateau ?***
  Les enfants se partagent la même quantité de gâteaux.
- ***Combien de gâteaux pour chaque enfant ?***

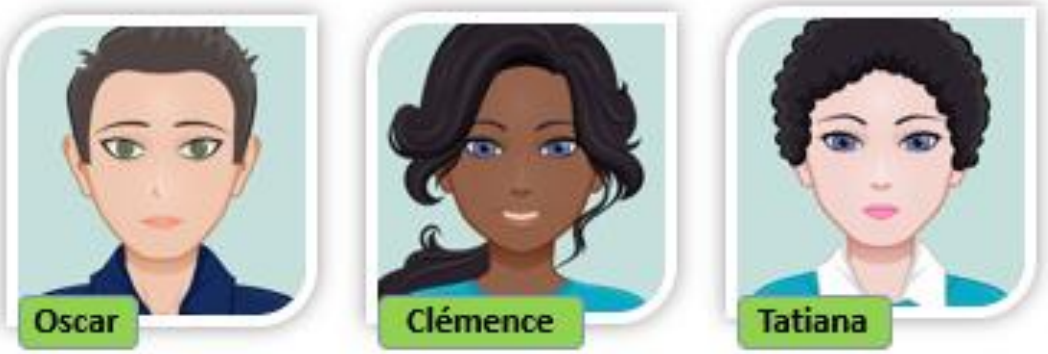

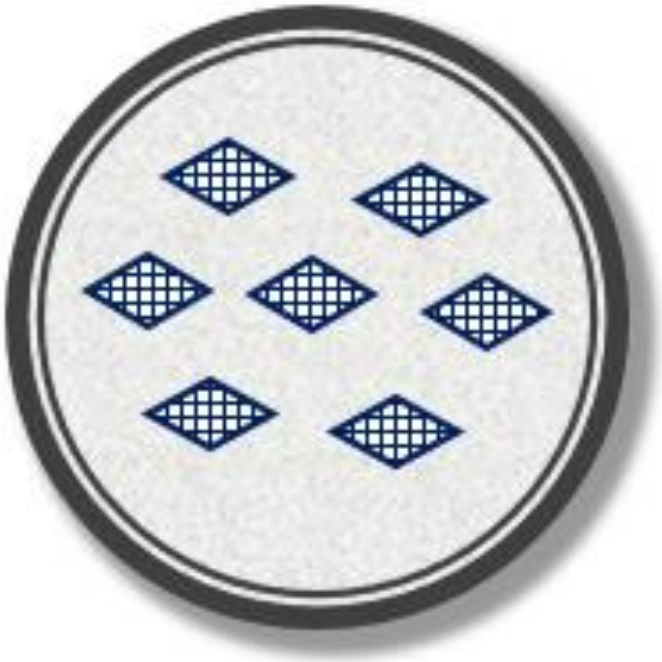

Consigne 2 :

- ***Combien de gâteaux sur le plateau ?***
  Les enfants se partagent la même quantité de gâteaux.
- ***Combien de gâteaux pour chaque enfant ?***