Problème n°1 : La forme mystère

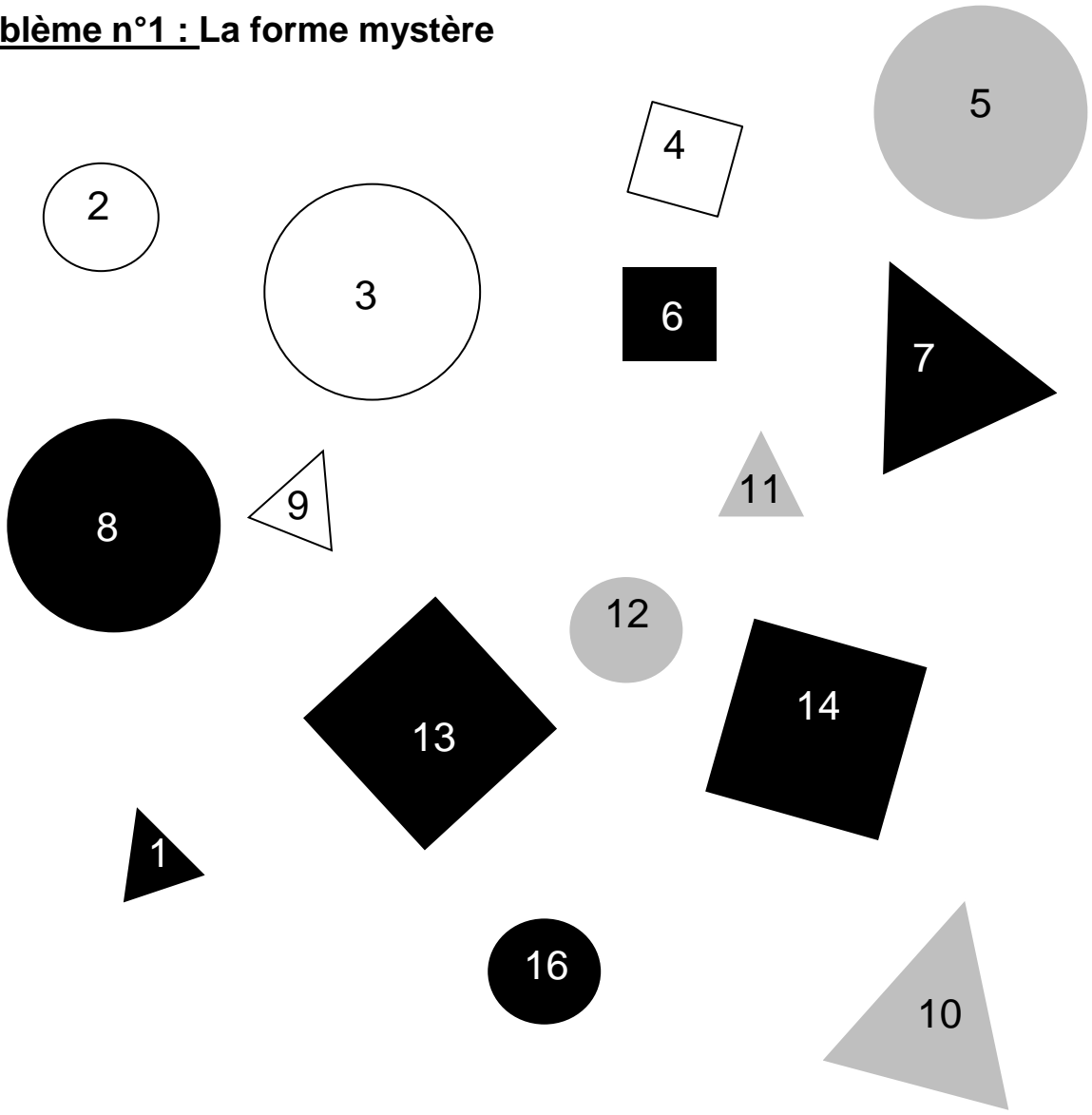

Qui suis-je ?

Je ne suis pas gris.

Je ne suis pas un disque.

Je suis grand.

Je ne suis pas un carré.

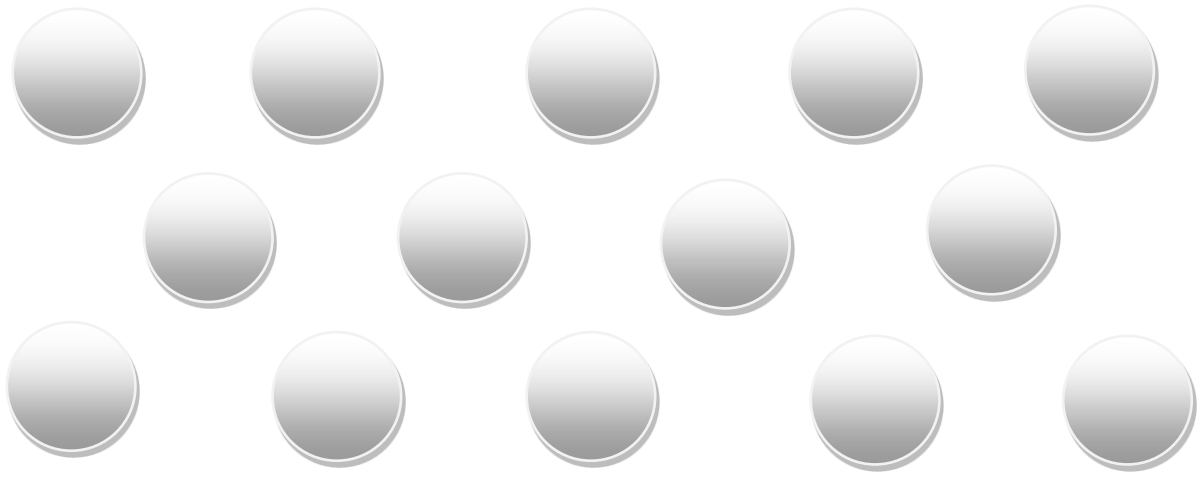

<u>Problème n°2</u> : Juste assez

Observe la grille. Puis place les jetons dans la seconde grille.
Attention : On n'a pas le droit de mettre plus d'un jeton par case !

	2	1	4	2	3	2
1			●			
6	●	●	●	●	●	●
1				●		
1						●
3	●		●		●	
2			●		●	

	1	2	6	2	2	1
1						
5						
1						
1						
5						
1						

Outils de manipulation

	1	2	6	2	2	1
1						
5						
1						
1						
5						
1						

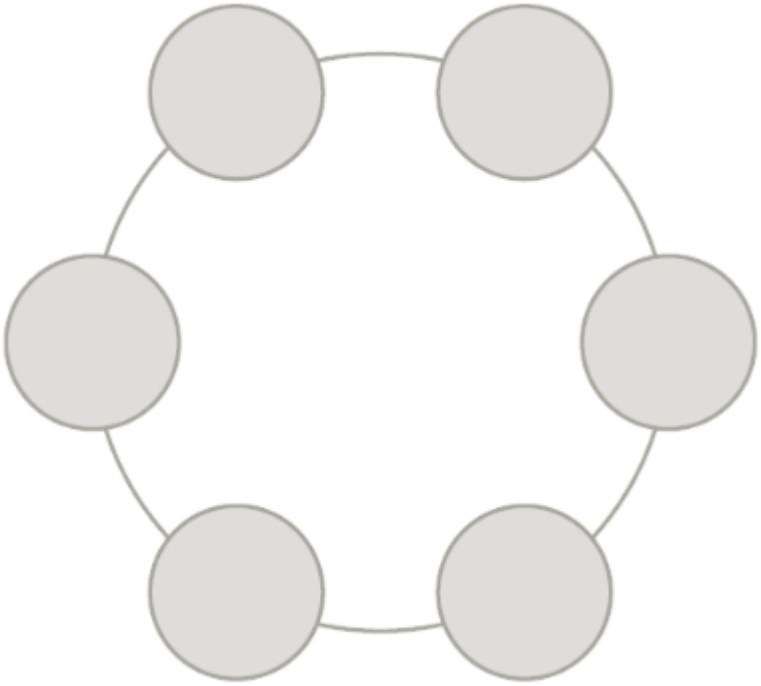

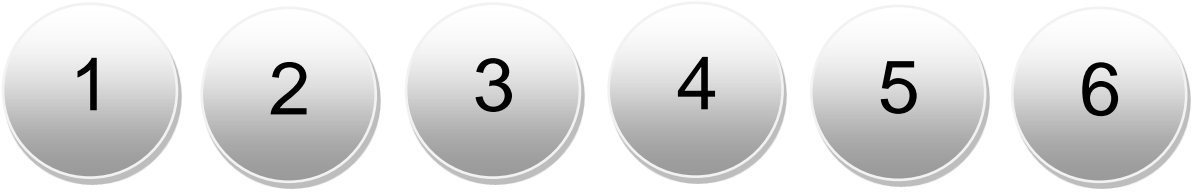

<u>Problème n°3 :</u> Question de somme

Place les nombres de 1à 6 pour que la somme de trois nombres qui se suivent soit égale à 10 ou 11.

D'après 155 défis (mathématiques) à manipuler ! de l'IREM de Lyon

<u>Problème n°4 :</u> Le Pentamino

On peut remplir le carré avec 4 pièces.

Il y a une pièce en trop.

Laquelle ?

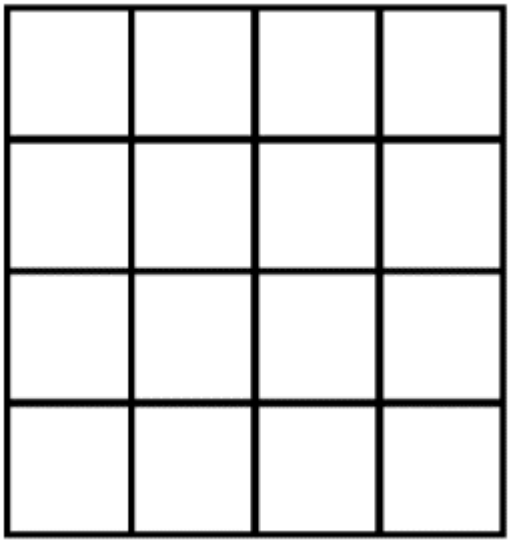

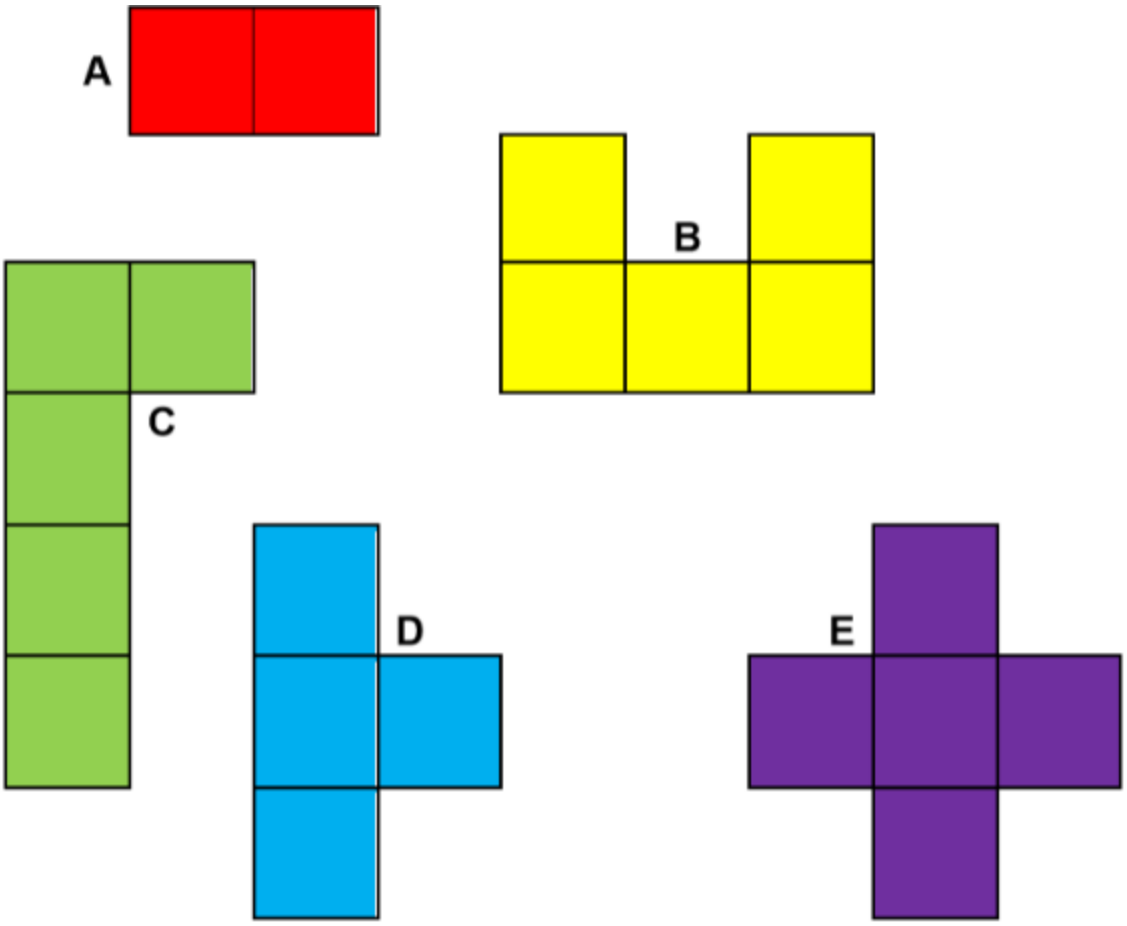

Outils de manipulation

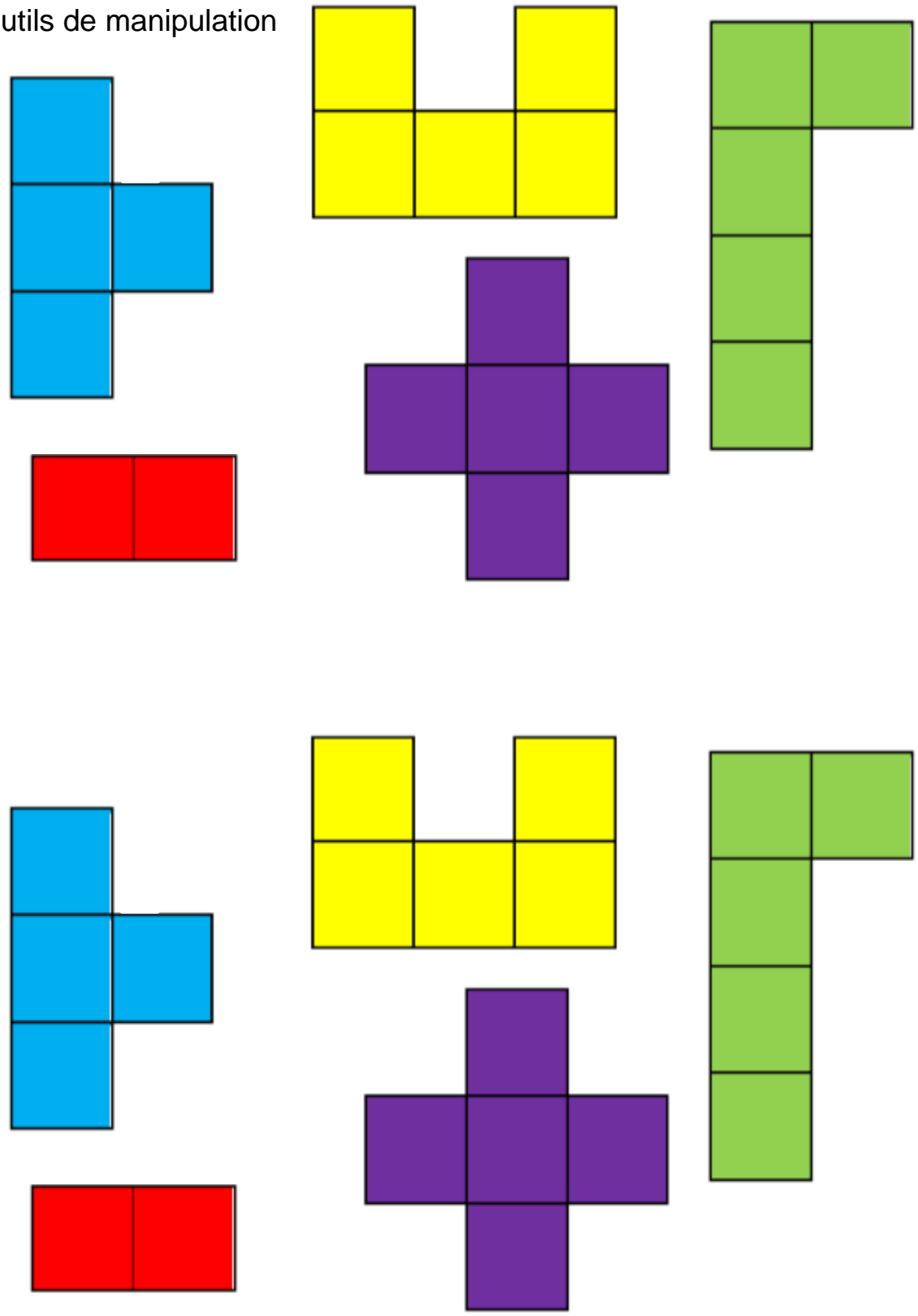

Problème n°5 :

Quel est le chiffre le plus utilisé quand on écrit tous les nombres de 10 à 99 ?

Bonus : Quel est le chiffre le plus utilisé quand on écrit tous les nombres jusqu'à 200 ?